مسابقه شماره ۱
(متره و برآورد)

www.metre-ejra.ir

وب‌سایت تخصصی و آموزشی متره و برآورد
اصول اجرایی ساختمان

متره و اجرا

سوال مسابقه ✍ **مطلوب است متره و برآورد میان‌قاب غیرسازه‌ای (وال پست)، بلوک سیمانی، آجر و پلی‌استایرن مطابق مشخصات و دیتیل‌های زیر بر اساس فهرست‌بهای ابنیه سال ۱۳۹۶:**

(ارتفاع دیوار: ۲.۷۰ متر)

(طول دیوار: ۶ متر)

(ضخامت دیوار: ۲۰ سانتی‌متر)

(تعداد وال‌پست میانی: ۳)

(تعداد وال‌پست کناری: ۲)

(ابعاد بلوک سیمانی: ۲۰×۲۰×۵۰)

تذکر:

***کلیه‌ی عملیات متره و برآورد تایپ شده و در جدوال مربوطه انجام شود.**

*** جواب‌های خود را به ایمیل navid.metror@gmail.com ارسال نمایید.**

*** بهترین جواب مبلغ ۱,۰۰۰,۰۰۰ ریال وجه نقد و یا خرید از محصولات وبسایت جایزه دریافت خواهد کرد. (مهلت تاریخ ارسال جواب: ۱۳۹۶/۱۰/۲۰)**

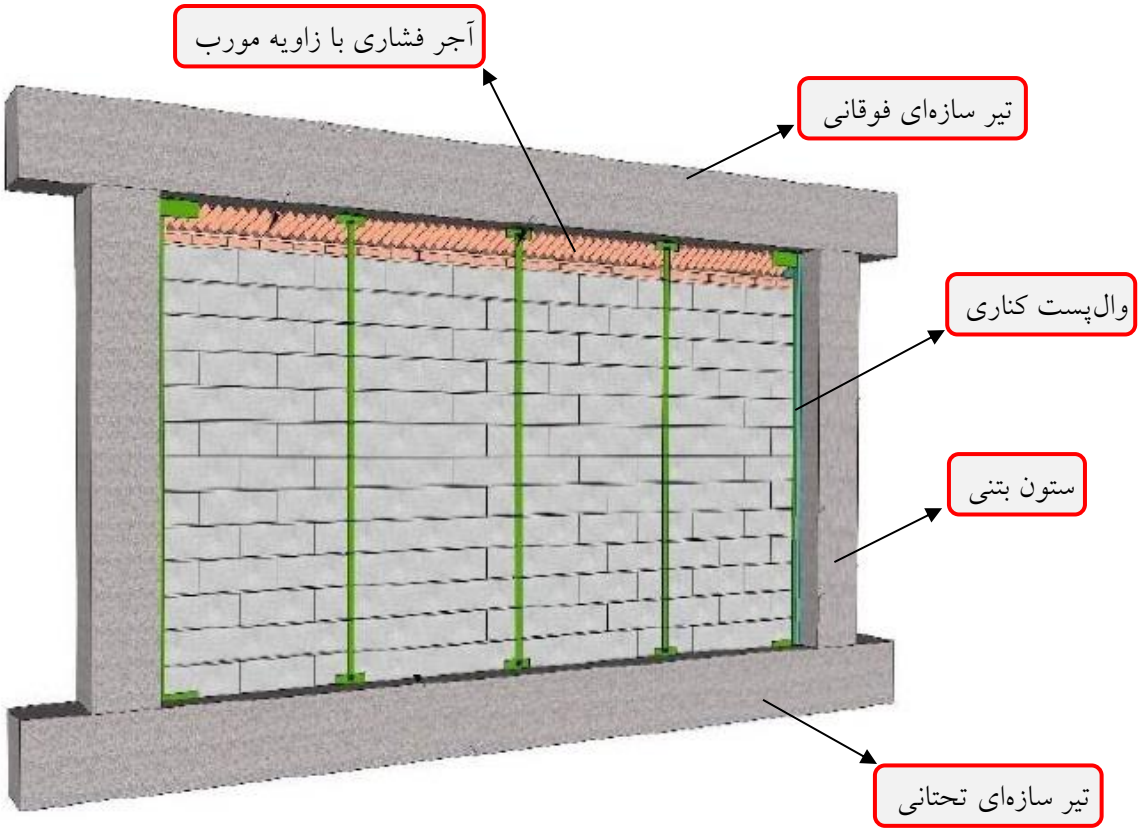

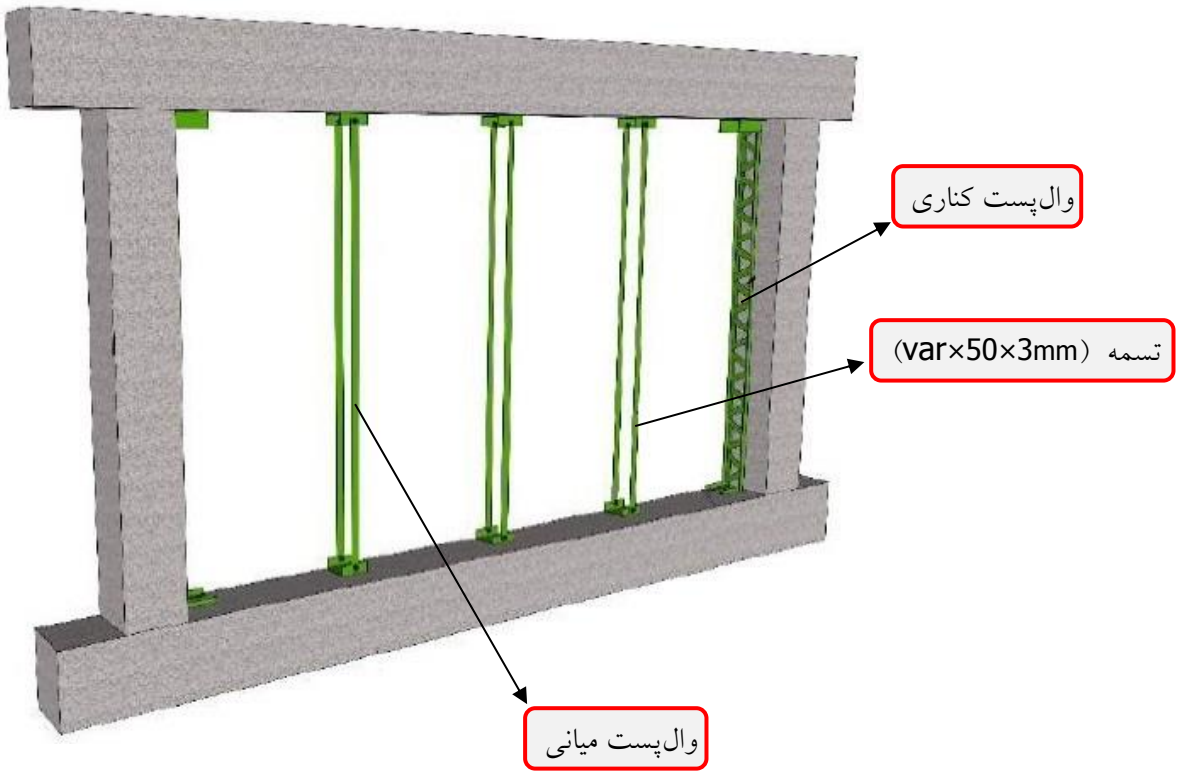

www.metre-ejra.ir

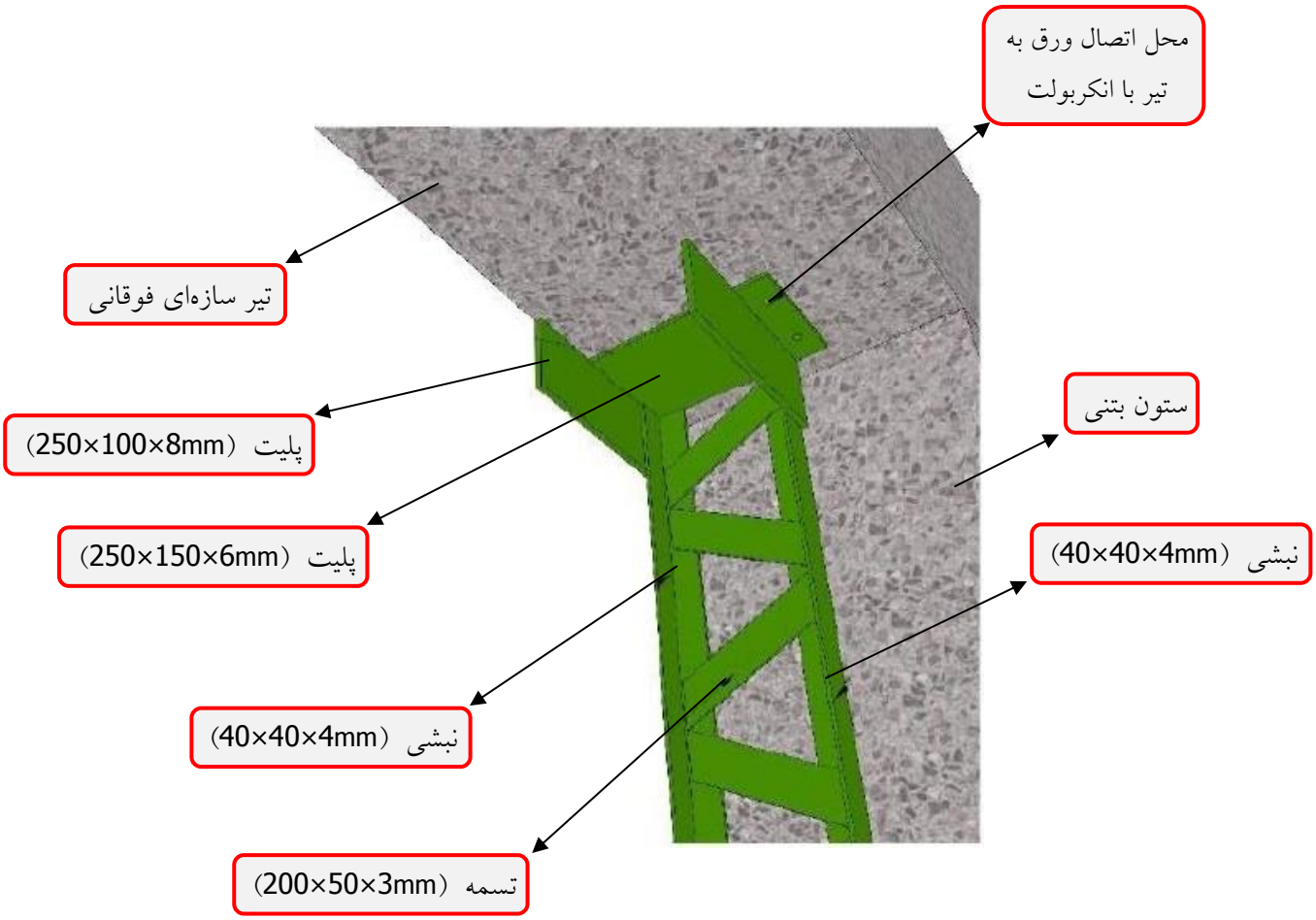
محل اتصال ورق به
تیر با انکربولت
تیر سازه‌ای فوقانی
پلیت (250×100×8mm)
پلیت (250×150×6mm)
نبشی (40×40×4mm)
تسمه (200×50×3mm)
ستون بتنی
نبشی (40×40×4mm)

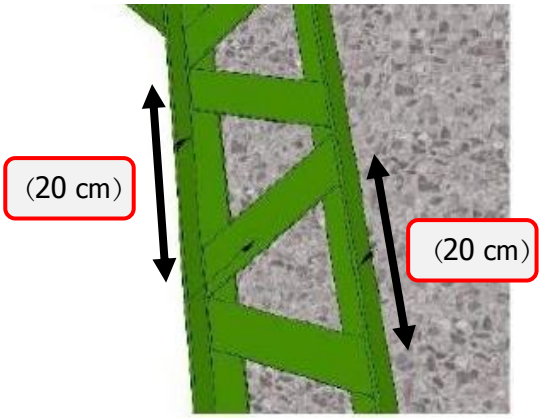
(20 cm)
(20 cm)

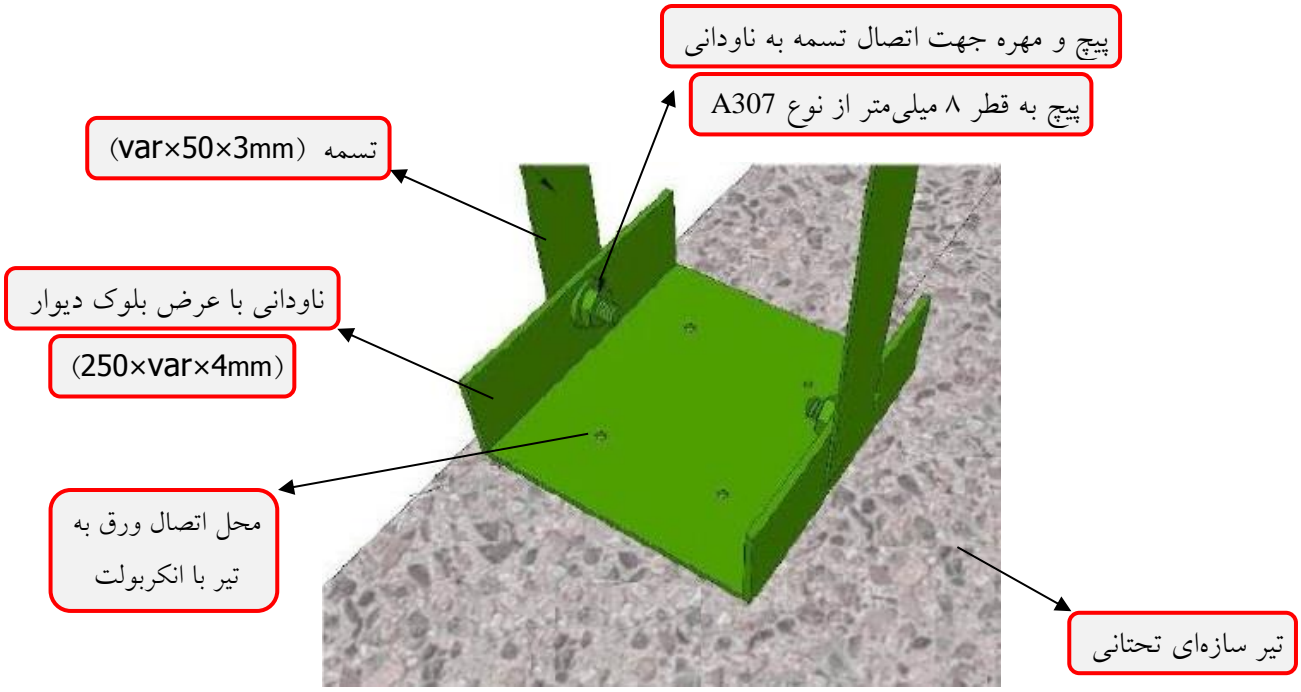
پیچ و مهره جهت اتصال تسمه به ناودانی
پیچ به قطر ۸ میلی‌متر از نوع A307
تسمه (var×50×3mm)
ناودانی با عرض بلوک دیوار
(250×var×4mm)
محل اتصال ورق به
تیر با انکربولت
تیر سازه‌ای تحتانی

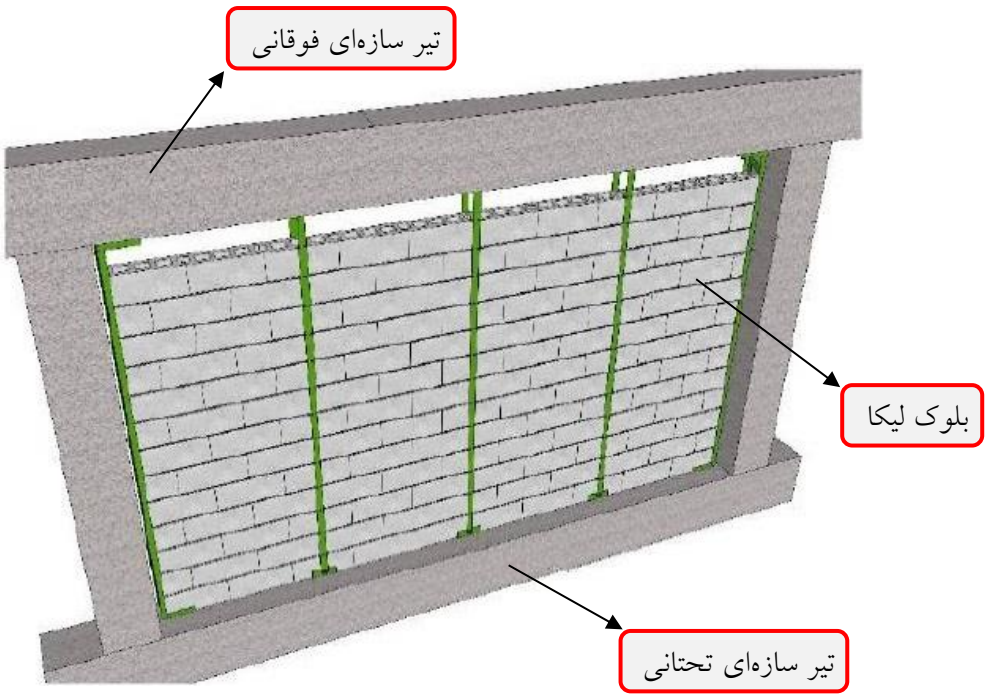
تیر سازه‌ای فوقانی
بلوک لیکا
تیر سازه‌ای تحتانی

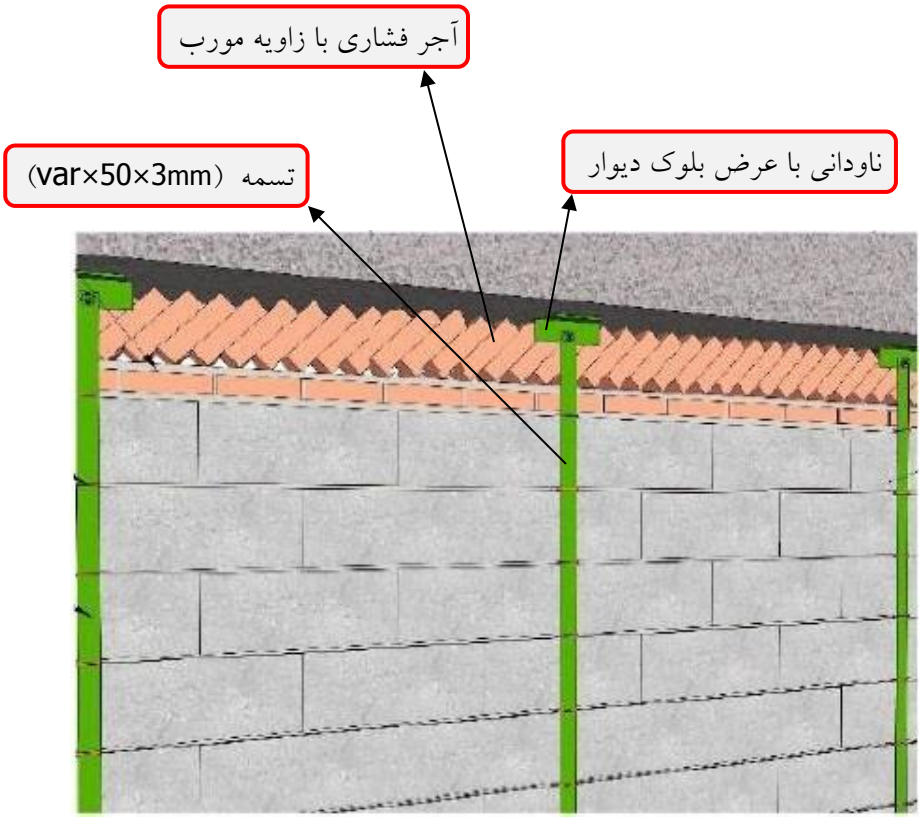
آجر فشاری با زاویه مورب
تسمه (var×50×3mm)
ناودانی با عرض بلوک دیوار

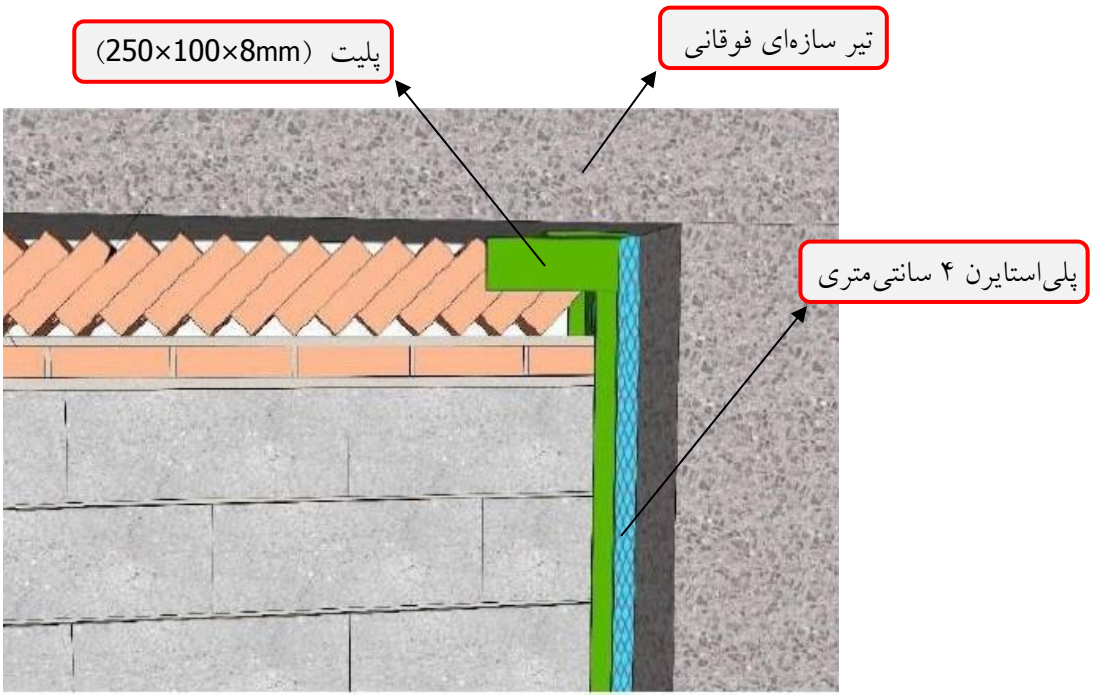
پلیت (250×100×8mm)
تیر سازه‌ای فوقانی
پلی‌استایرن ۴ سانتی‌متری

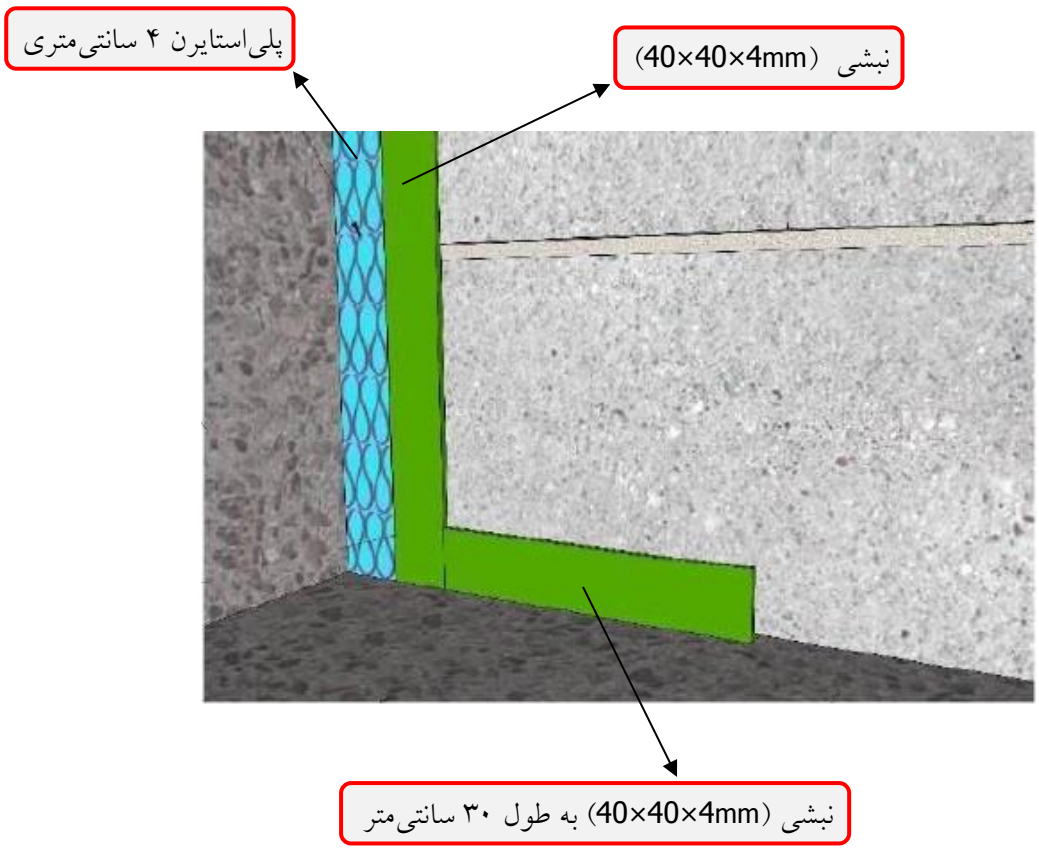

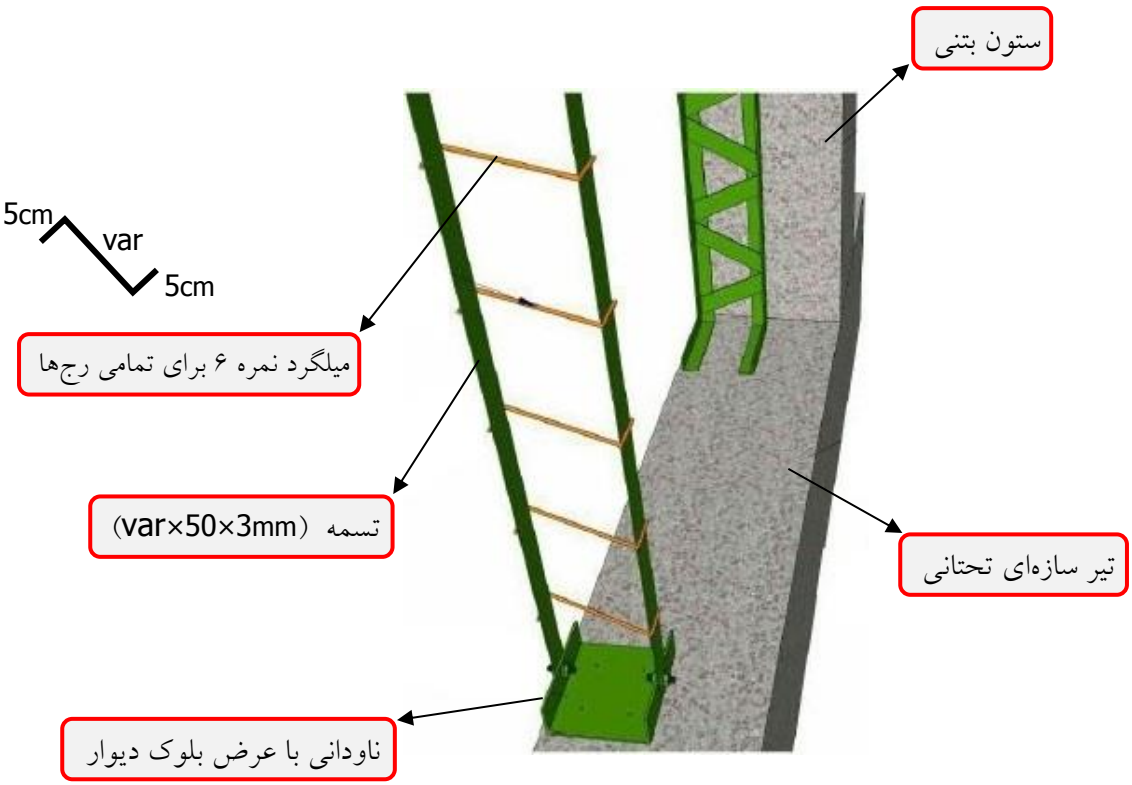

www.metre-ejra.ir